5.

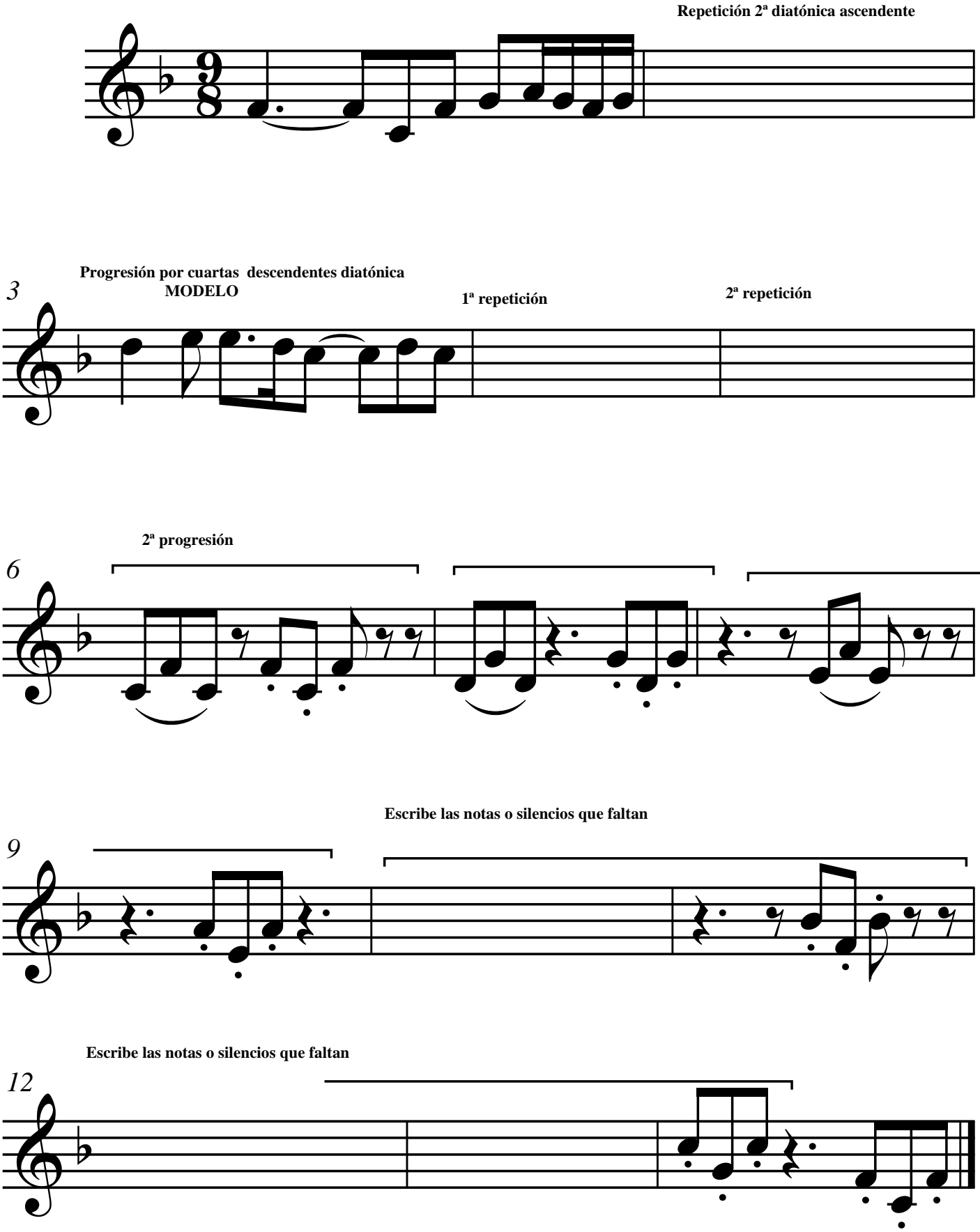
Repetición 2ª diatónica ascendente
3
Progresión por cuartas descendentes diatónica
MODELO
1ª repetición
2ª repetición
6
2ª progresión
9
Escribe las notas o silencios que faltan
12
Escribe las notas o silencios que faltan